- De acordo com o comando a que cada um dos itens de **1** a **120** se refira, marque, na **folha de respostas**, para cada item: o campo designado com o código **C**, caso julgue o item **CERTO**; o campo designado com o código **E**, caso julgue o item **ERRADO**; ou o campo designado com o código **SR**, caso desconheça a resposta correta. Marque, obrigatoriamente, para cada item, um, e somente um, dos três campos da **folha de respostas**, sob pena de arcar com os prejuízos decorrentes de marcações indevidas. A marcação do campo designado com o código **SR** não implicará apenação. Para as devidas marcações, use a folha de rascunho e, posteriormente, a **folha de respostas**, que é o único documento válido para a correção das suas provas.
- Nos itens que avaliam **Conhecimentos de Informática**, a menos que seja explicitamente informado o contrário, considere que todos os programas mencionados estão em configuração-padrão, em português, que o *mouse* está configurado para pessoas destras e que expressões como clicar, clique simples e clique duplo referem-se a cliques com o botão esquerdo do *mouse*. Considere também que não há restrições de proteção, de funcionamento e de uso em relação aos programas, arquivos, diretórios e equipamentos mencionados.

# CONHECIMENTOS BÁSICOS

**Texto I – itens de 1 a 10**

## Projeto resgata a cidadania

Uma ação comunitária vem sendo implantada no conjunto residencial Castelo Branco, localizado na cidade de João Pessoa – PB, desde março de 2001. Dentro desse projeto, inclui-se o programa "Evitando a doença, promovendo a saúde e a educação através de alternativas alimentares e plantas medicinais na comunidade". Castelo Branco é um bairro que abriga uma população de, aproximadamente, 15 mil habitantes, dos quais 3 mil vivem nas comunidades muito carentes de Santa Clara e São Rafael.

O projeto, que conta com a participação de graduandos dos cursos de Medicina e de Farmácia, sob a orientação de médicos, farmacêuticos e agrônomos, e objetiva implantar um programa alternativo de alimentação e de medicação com ervas, prioriza trabalhos com crianças, gestantes e idosos (especialmente hipertensos e diabéticos). Entre os objetivos específicos, destacam-se:

I avaliação do grau de conhecimento acerca de plantas medicinais das comunidades envolvidas e também das escolas;
II investigação e acompanhamento do uso de plantas medicinais;
III despertar nos alunos e membros da comunidade o interesse pela utilização racional de plantas medicinais, mostrando-lhes seus riscos e benefícios;
IV fazer cultivo das plantas que entrarão na composição dos remédios utilizados;
V fornecer gratuitamente os remédios à base de plantas medicinais;
VI elaborar material didático para cursos e treinamentos com a colaboração dos alunos da disciplina de Fitoterapia;
VII realizar exposições de plantas medicinais e tóxicas;
VIII fazer visitas domiciliares para orientar as famílias sobre os cuidados com a saúde;
IX promoção de palestras educativas com temas propostos pela comunidade;
X estímulo à prevenção de doenças, por meio de atividades educativas com crianças e adolescentes;
XI detecção de casos de desnutrição infantil;
XII contribuir para a melhoria da qualidade de vida da comunidade;
XIII estimular o uso de alternativas alimentares e conhecer melhor a comunidade.

Em duplas, membros da equipe do projeto visitam as moradias, onde, além da aplicação de questionários, são feitos acompanhamentos do estado de saúde dos moradores, fornecendo orientações gerais sobre saúde, interpretação de receitas médicas, verificação da pressão arterial e atividades afins.

Como o número de famílias das comunidades é bastante elevado, não é possível acompanhar todas elas. Porém, as que têm acompanhamento recebem visitas semanalmente. Os questionários, porém, serão aplicados, se possível, em todas as casas, para que seus dados possam retratar com segurança a realidade do conhecimento das plantas pela comunidade.

Internet: <http://saudebrasilnet.com.br> (com adaptações).

Com relação ao texto I, julgue os itens a seguir.

**1** Espacialmente, o texto pode ser dividido em três partes, duas expositivas e uma enumerativa, que corresponde à introdução, ao desenvolvimento e à conclusão.

**2** Constitui um título adequado para o texto o provérbio **Dai de beber a quem tem fome; dai de comer a quem tem sede**, porque ele é capaz de retratar o conjunto das idéias apresentadas.

**3** No item I que compõe a parte enumerativa do texto, substituindo-se "avaliação do grau de conhecimento" por **avaliar o grau de conhecimento**, preservam-se as relações semânticas e a correção gramatical do texto.

**4** O emprego do infinitivo, na parte enumerativa do texto, imprime um aspecto genérico e impessoal das afirmativas.

**5** Os dois últimos parágrafos do texto apresentam uma metodologia de trabalho e uma dificuldade enfrentada pelos membros da equipe do projeto.

Em cada item a seguir, julgue se a reescritura do objetivo específico enumerado no texto I mantém a correção gramatical e o sentido original.

**6** V fornecimento gratuito de remédios à base de plantas medicinais;

**7** VI elaboração de material didático para cursos e treinamentos, com a colaboração dos alunos da disciplina de Fitoterapia;

**8** VII realização de exposições de plantas medicinais e tóxicas;

**9** VIII visitas domiciliares com orientação as famílias a cerca dos cuidados com a saúde;

**10** XIII estímulo do uso de alternativas alimentares em conhecer melhor à comunidade local.


*É permitida a reprodução apenas para fins didáticos, desde que citada a fonte.*

## Grupos de ajuda mútua auxiliam a enfrentar a compulsividade

Felicidade, segurança, prazer. No estresse das grandes cidades ou no tédio dos pequenos municípios, nem sempre se consegue a satisfação dos desejos. Para algumas pessoas, é nesse momento que surgem os comportamentos compulsivos, nos quais ações como fazer sexo, comer, usar drogas, trabalhar, malhar, comprar, jogar e até amar tornam-se rotinas descontroladas que, pouco a pouco, levam à destruição. Buscando o controle dessas compulsividades, surgiram os grupos de ajuda mútua. Fundamentando-se no princípio de que a compulsão é uma doença que precisa ser aceita, os grupos de ajuda trabalham com conceitos muito simples, como manter o anonimato, aprender com o problema do outro, não cobrar, não julgar e contentar-se com pequenas vitórias no dia-a-dia, que fortalecem e tornam os "eventuais desvios" muito mais fáceis de serem assimilados e superados. Assistir ao programa é entender como os comportamentos compulsivos têm muitas de suas raízes na sociedade contemporânea, também compulsiva.

Internet: <http://www.saude.gov.br>. Acesso em out./2003 (com adaptações).

A partir do texto acima, julgue os itens subseqüentes.

**11** Os comportamentos compulsivos, explícitos no texto, são exemplos dos seguintes vícios: gula, luxúria, avareza, inveja e egoísmo.

**12** A expressão "nesse momento" (ℓ.4) refere-se à "sociedade contemporânea" (ℓ.18).

**13** O vocábulo "compulsivos" (ℓ.5) tem, no contexto, o sentido de irrefreáveis.

**14** As três palavras com que se inicia o texto são substantivos abstratos, como também o são as palavras "sexo" (ℓ.5), "drogas" (ℓ.6) e "rotinas" (ℓ.7).

**15** A presença do hífen na expressão "dia-a-dia" (ℓ.14) justifica-se por a palavra ser um substantivo composto.

---

No Brasil, no momento, nós vivemos grandes transformações quer no ponto social ou cultural ou econômico, e a área de saúde não é diferente. A Associação Médica Brasileira (AMB), como as demais entidades médicas, vem apoiando transformações curriculares nas escolas de Medicina para que nós estejamos formando, neste país, um médico tecnicamente, mas também voltado aos interesses da sociedade e da comunidade.

Eleuses Vieira de Paiva. Internet: <http://www.saudebrasilnet.com.br>. Acesso em out./2003 (com adaptações).

Julgue os itens a seguir, quanto à pontuação, à correção gramatical e à manutenção das idéias principais do texto acima.

**16** No momento de grandes transformações que nós vivemos, no Brasil, quer no ponto social, quer no aspecto cultural ou econômico, a área de saúde, como as demais áreas, vem apoiando as transformações propostas pela sociedade, voltadas aos interesses da própria sociedade e da comunidade.

**17** A AMB, no momento apoiando as transformações curriculares das escolas de Medicina, que passam por grandes transformações sociais, culturais e econômicas, como as demais entidades médicas, visa à formação de um médico voltado aos interesses da sociedade e da comunidade.

**18** No Brasil, país tão carente de médicos tecnicamente competentes e voltados aos interesses da sociedade e da comunidade, neste momento de grandes mudanças, sociais, culturais e econômicas, a área de saúde vêm apoiando transformações curriculares das escolas de saúde, com vistas a integração social.

**19** No Brasil, neste momento de grandes transformações sociais, culturais, econômicas, a Associação Médica Brasileira e as demais entidades da área vêm apoiando mudanças curriculares nas escolas de Medicina, para que se formem, tecnicamente, médicos voltados para os interesses comunitários.

**20** Neste momento de grandes transformações sociais, culturais ou econômicos, no Brasil, a AMB e as demais entidades médicas vêm apoiando transformações curriculares nas escolas de médicos para que essas estejam formando um profissional não só tecnicamente, mas também um cidadão voltado aos interesses da sociedade e da comunidade.

---

Quem visita a sede da ALBRAS, fabricante de alumínio instalada em Barcarena, a 40 km de Belém, pode se surpreender com a quantidade de cestas para a coleta seletiva de lixo espalhadas por seus corredores. A explicação, no entanto, está a 7 km da companhia, em cooperativas que reciclam papéis, caixas de madeira e garrafas plásticas de refrigerantes, além de sobras de comida. Um lixo que ajuda a reciclar a vida de centenas de trabalhadores das quatro cooperativas. O projeto **Nosso Lixo tem Futuro** consumiu investimentos de 1,2 milhão de dólares e tem por objetivo resgatar a cidadania por meio da geração de renda para os moradores do município.

**Jornal do Brasil**, 26/10/2003, p. A30 (com adaptações).

Tendo o texto por referência inicial e considerando as múltiplas implicações do tema por ele abordado, julgue os itens seguintes.

**21** A expressão "a 7 km" (ℓ.5) poderia ser corretamente substituída por **à 7 km**, pois, nesse caso, a utilização do sinal indicativo de crase é opcional.

**22** O trecho "consumiu investimentos de 1,2 milhão de dólares" (ℓ.9-10) apresenta erro de concordância, o correto seria escrever **consumiu investimentos de 1,2 milhões de dólares**.

**23** A questão do lixo já foi completamente resolvida nos países mais industrializados e economicamente mais ricos, razão pela qual em suas cidades não existem *lixões.*


*É permitida a reprodução apenas para fins didáticos, desde que citada a fonte.*

**24** O Brasil é um dos países mais avançados em termos de reciclagem, como são exemplos os setores de papel e de plástico.

**25** O moderno conceito de desenvolvimento sustentável aproxima a necessidade de produzir da igualmente necessária preservação do meio ambiente, como forma de garantir a vida desta e das futuras gerações.

**26** O lixo hospitalar, por suas características específicas, requer cuidados especiais desde a coleta até seu destino final.

**27** De maneira geral, o problema do lixo no Brasil, na atualidade, conduz a duas questões primordiais e igualmente dramáticas. De um lado, a degradação do meio ambiente, e, de outro, a agressão à dignidade do trabalho humano, quando se sabe que milhares de pessoas disputam com animais o que foi descartado pela sociedade.

**28** Um projeto como o citado no texto pressupõe, como medida preliminar, o controle sobre o *lixão* a céu aberto existente na área, como forma de monitorar a atuação das centenas de pessoas que, diariamente, se dedicam a catar o material nele depositado.

**29** Ao contrário do que acontecia há algumas décadas, graças às diversas tecnologias hoje existentes, também é possível fazer a compostagem do lixo orgânico para transformá-lo em adubo, a ser utilizado na agricultura.

**30** O êxito de um trabalho como o proposto no texto também requer, simultaneamente à montagem da estrutura necessária à reciclagem dos materiais, um esforço de educação dos moradores para que se acostumem a selecionar o lixo ainda no ambiente em que ele é produzido.

**31** O maior problema ambiental ocasionado pelas garrafas PET é que, além do longo tempo de permanência no meio ambiente sem se deteriorar, ainda não se descobriram formas que permitam sua reutilização.

**32** Programas como o apresentado no texto, também comprometidos com o resgate da cidadania de setores da população com elevado índice de exclusão social, ao possibilitarem a venda de produtos oriundos da reciclagem do lixo, transformam-se em instrumento de geração de renda.

O pontificado de João Paulo II, 83 anos, foi o que mais se prolongou no século 20. Já é o quarto mais longo da história da igreja e, em poucos meses, caminha para se tornar o terceiro — entre mais de 260 papados. Karol Wojtyla é o 264.º papa a ocupar o trono de São Pedro e acumula vários recordes em relação a viagens, audiências com líderes políticos e beatificações e canonizações. O cardeal Wojtyla, então arcebispo de Cracóvia, foi escolhido papa porque era considerado um homem de centro, como opção entre candidatos claramente de direita ou de esquerda. Além disso, ele vinha de um país comunista e tinha carisma.

**Folha de S. Paulo**, 16/10/2003, p. A11 (com adaptações).

A partir do texto acima e considerando as diversas implicações do assunto nele focalizado, julgue os itens que se seguem.

**33** A crise civilizacional do tempo presente, apesar da amplitude de suas repercussões, não teve força suficiente para atingir, mesmo que superficialmente, as religiões tradicionais, como é o caso do catolicismo.

**34** João Paulo II é alvo de críticas por suas posições consideradas conservadoras em temas como o controle da natalidade, AIDS e direitos das mulheres.

**35** Vindo da comunista Iugoslávia, Karol Wojtyla assumiu papel secundário na crise que, na virada dos anos 80 para os 90 do século passado, pôs fim ao socialismo real do Leste europeu, embora torcesse para esse epílogo.

**36** Vítima de atentado em plena praça de São Pedro e com a saúde muito debilitada, João Paulo II passou praticamente recluso no Vaticano seus últimos anos de pontificado, em flagrante contraste com a fase inicial, marcada por um ritmo intenso de viagens por todos os continentes.

**37** Rígido em termos de doutrina, o papa João Paulo II exerceu forte controle sobre as publicações da Igreja e, muitas vezes, impediu que pensadores publicassem seus trabalhos com a aprovação da Igreja.

**38** Independentemente das críticas, é notório o fato de que João Paulo II, ao longo de vinte e cinco anos de papado, conseguiu a adesão entusiasmada de milhões de fiéis, sem falar em personalidades seculares e não-católicas, por sua reconhecida liderança moral.

**39** Poucas figuras da Igreja foram canonizadas ou beatificadas por João Paulo II, talvez na intenção de valorizar ainda mais os nomes já santificados.

**40** Conhecido como o papa peregrino, João Paulo II esteve em todos os continentes. Na América, somente não veio ao Brasil.


*É permitida a reprodução apenas para fins didáticos, desde que citada a fonte.*

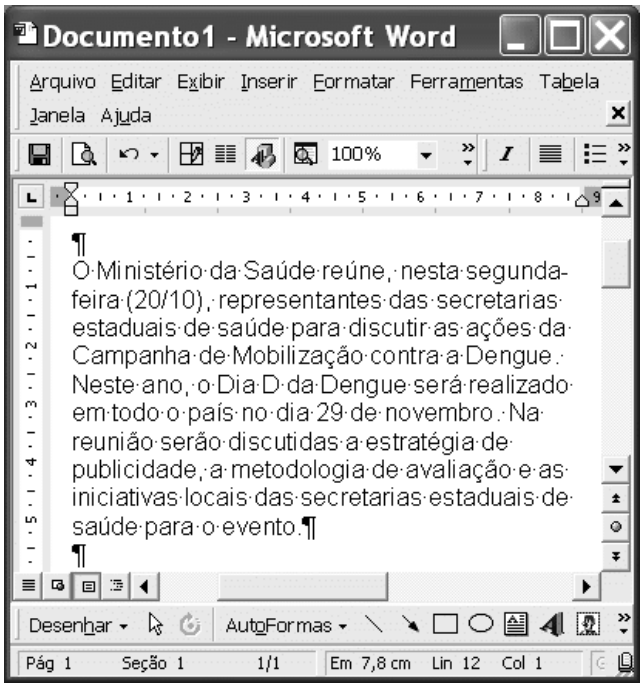


Na figura acima, observa-se uma janela do Word 2000 contendo um documento com parte de um texto extraído do sítio http://portal.saude.gov.br/saude/, acessado em 20/10/2003. Considerando essa figura, julgue os itens a seguir, acerca do Word 2000.

**41** Para adicionar um marcador a cada linha do parágrafo mostrado na figura, é suficiente clicar sobre qualquer ponto desse parágrafo e, a seguir, clicar .

**42** Caso se aplique um clique duplo sobre a palavra "Ministério" e, a seguir, se clique *I*, então a referida palavra terá o estilo da fonte alterado para itálico.

**43** O parágrafo mostrado do documento será transferido para o interior de um retângulo se, depois de selecioná-lo, clicar-se .

**44** Caso se clique Editar e, na lista de opções resultante, se clique Selecionar tudo, então todo o documento em edição será selecionado.

**45** Para localizar uma expressão no documento em edição, é suficiente realizar o seguinte procedimento: clicar ; na caixa de diálogo resultante, digitar a expressão que se deseja localizar; em seguida, clicar Ok.

**46** O *menu* AutoFormas permite que seja acessada uma lista de opções com diferentes formas de modelos de documentos disponibilizados pelo Word 2000, como memorandos, cartas e relatórios.

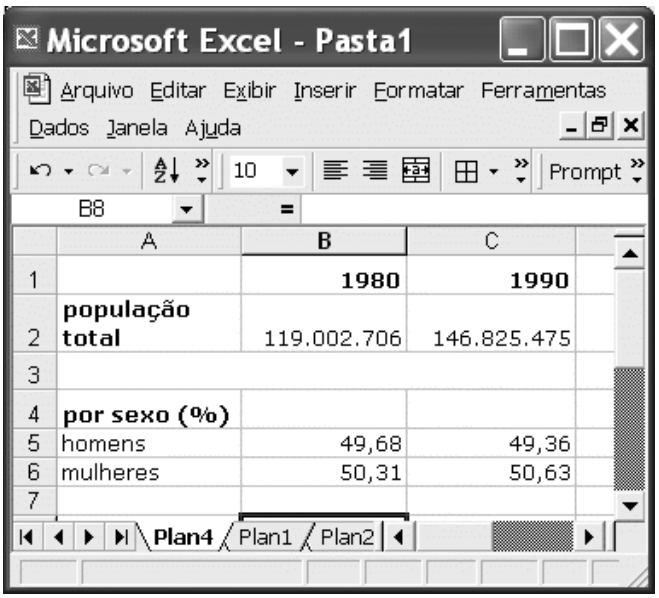


A figura acima apresenta uma janela do Excel 2000 contendo uma planilha em elaboração, com dados relativos à população total do Brasil e à proporção da população por sexo nos anos de 1980 e 1990. Considerando essa figura, julgue os itens seguintes, acerca do Excel 2000.

**47** Sabendo que as células B2 e B5 estão formatadas para números com, respectivamente, zero e duas casas decimais, para determinar a população do sexo masculino no ano de 1980 no Brasil, pondo o resultado na célula B7, é suficiente realizar as seguintes ações: clicar a célula B7; digitar =B2*B5/100 e teclar Enter.

**48** Caso se deseje inserir os dados relativos ao ano de 1985, entre as colunas B e C, é suficiente clicar qualquer célula da coluna C; clicar a opção Colunas no *menu* Inserir, o que transfere os dados da coluna C para a coluna D; e digitar os dados desejados na nova coluna C.

**49** Sabendo que a planilha de nome Plan1 está em branco, para transferir todo o conteúdo da coluna C para essa planilha, é suficiente clicar o cabeçalho da coluna C; clicar a opção Copiar, do *menu* Editar; clicar Plan1; e clicar a opção Colar, do *menu* Editar.

**50** Sabendo que as células de A3 a C3 estão mescladas, para eliminar esse efeito, é suficiente clicar em qualquer ponto da célula mesclada e, em seguida, clicar o botão .


*É permitida a reprodução apenas para fins didáticos, desde que citada a fonte.*

Com base na janela do Internet Explorer 6 ilustrada ao lado, que contém uma página Web do sítio do HGB — http://www.hgb.rj.saude.gov.br —, julgue os itens que se seguem.

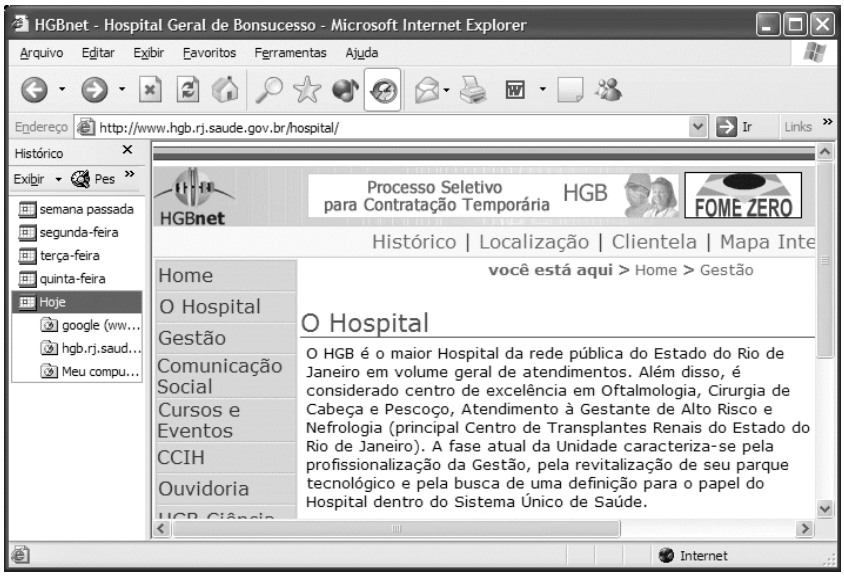


**51** A figura mostrada possui informações suficientes que permitem concluir que, na sessão de uso do Internet Explorer 6 na qual a página Web mostrada foi visitada, foi acessado igualmente o sítio associado ao ícone google.

**52** Ao se clicar o botão ☆, a página Web mostrada será incluída na lista de páginas favoritas do Internet Explorer 6.

**53** O Internet Explorer 6 disponibiliza recursos de pesquisa na barra de endereços. Para isso, caso esteja devidamente configurado, ao se digitar palavras e expressões no campo Endereço, será iniciado um processo de pesquisa na Internet em busca de páginas Web que contenham tais palavras e expressões.

**54** A figura mostrada possui informações que permitem concluir que, ao se clicar o botão ➔, será acessada a página Web referente ao *hyperlink* Gestão.

**55** Ao se clicar o botão ☒, a janela do Internet Explorer 6 será fechada, mas não necessariamente a conexão com a Internet.

---

A figura ao lado ilustra uma janela do Windows Explorer que está sendo executada em um computador cujo sistema operacional é o Windows 98. Acerca do Windows Explorer, do Windows 98 e das informações contidas na janela mostrada, julgue os itens abaixo.

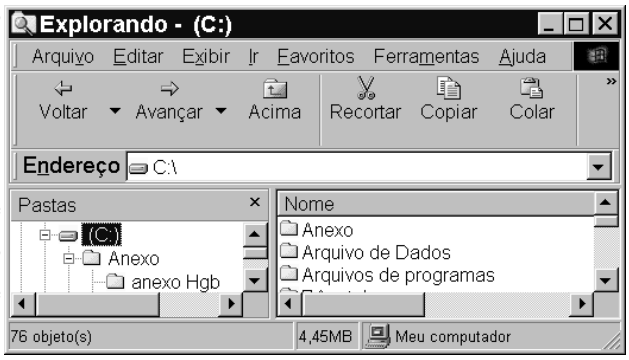


**56** Existem 76 objetos armazenados na pasta C:, entre subpastas e arquivos, não computando nesse total os objetos que estão armazenados nessas subpastas. Esses 76 objetos ocupam mais de 4,4 MB de memória do disco rígido acima mencionado.

**57** Ao se clicar seqüencialmente os botões Recortar e Acima, e, em seguida, clicar a opção Colar, encontrada no *menu* Editar, todo o conteúdo do disco rígido associado ao ícone (C:) será enviado à Lixeira do Windows 98 e o disco rígido será reformatado.

**58** Ao se clicar o ícone Anexo, no campo Nome da janela do Windows Explorer; clicar o botão Copiar; aplicar um clique duplo sobre o ícone Arquivo de Dados e, finalmente, clicar o botão Colar, todo o conteúdo da pasta associada ao ícone Anexo será copiado, na forma de uma pasta nova, para a pasta associada ao ícone Arquivo de Dados, caso não haja pasta neste diretório de nome Anexo.

---

O botão Iniciar do Windows 98 permite ao usuário acessar diversas funcionalidades desse sistema operacional. Com relação às funcionalidades acessadas por meio desse botão, julgue os itens abaixo.

**59** A opção Localizar permite, entre outras coisas, localizar arquivos armazenados no disco rígido do computador.

**60** Ao ser acionada, a opção Documentos permite obter uma lista contendo os documentos que são abertos mais freqüentemente pelo usuário. Para que um documento entre nessa lista, é necessário que ele tenha sido acessado pelo menos três vezes.

---


*É permitida a reprodução apenas para fins didáticos, desde que citada a fonte.*

# CONHECIMENTOS ESPECÍFICOS

Julgue os itens seguintes, relativos a doenças sexualmente transmissíveis.

**61** A hepatite B está entre as doenças exclusivamente transmitidas pelo contato sexual.

**62** O surgimento da pílula anticoncepcional, com a respectiva redução do medo da gravidez, é um dos fatores responsáveis pelo surgimento das DSTs.

**63** O condiloma acuminado é considerado uma DST essencialmente transmitida por contato sexual.

A vigilância epidemiológica serve de apoio para a saúde pública, facilitando a implementação de medidas profiláticas. Julgue os itens subseqüentes, relativos à vigilância e à notificação compulsória de doenças.

**64** Reunir as informações necessárias e atualizadas, bem como processar, analisar e interpretar dados, são funções da vigilância epidemiológica.

**65** Um dos objetivos da notificação compulsória é possibilitar a descoberta dos casos novos para desencadear o mais rapidamente possível o processo de profilaxia.

**66** Cólera, febre amarela e peste são doenças de notificação compulsória internacional, segundo o Regulamento Sanitário Internacional.

Para os profissionais de saúde, é importante conhecer a estrutura dos diferentes tipos de células para poder classificar os microrganismos e entender as diferenças entre suas estruturas e seus metabolismos. No que se refere à Microbiologia, julgue os itens que se seguem.

**67** Os parasitas intracelulares obrigatórios, como os vírus, possuem DNA e RNA na sua composição química.

**68** Algumas bactérias normalmente presentes no intestino humano são fundamentais para a produção e a absorção de vitamina K, bem como para a absorção de substâncias diversas.

**69** Os fungos saprófitas aproveitam a matéria orgânica de animais e plantas mortas.

Com relação à fisiologia do sistema circulatório, julgue os itens subseqüentes.

**70** A ação bombeadora do coração, garantindo uma circulação eficiente, é efetuada pelos movimentos de contração (diástole) e relaxamento (sístole) do músculo cardíaco.

**71** As plaquetas, também denominadas trombócitos, estão intimamente relacionadas ao processo de coagulação sanguínea.

**72** Na pequena circulação, o sangue chega ao coração através das veias cavas e deixa esse órgão através da veia pulmonar, em direção aos pulmões.

Em razão da situação precária em que vive a maioria dos brasileiros, é grande o número de doenças parasitárias. Acerca desse tema, julgue os itens seguintes.

**73** A amebíase é uma infecção causada por helminto e tem como agente etiológico a *Entamoeba histolytica*.

**74** A giardíase, muito freqüente em crianças, é uma infecção causada por protozoários que atinge principalmente a porção superior do intestino delgado.

**75** Causada por fungos, a malária é uma doença infecciosa, febril, aguda e de distribuição mundial.

**76** A tripanossomíase, parasitose endêmica importante em certas áreas no Brasil, tem como agente etiológico o vírus *Trypanosoma cruzi*.

**77** O Brasil é um dos mais importantes focos da esquistossomose, infecção produzida por fungo trematódeo.

O código de ética requer que a prática de enfermagem seja efetuada de acordo com seus regulamentos. Julgue os itens seguintes, relativos à disciplina do exercício da prática profissional de enfermagem.

**78** O código de ética de enfermagem estabelece que é direito do profissional de enfermagem ser informado sobre o diagnóstico provisório ou definitivo de todos os pacientes que estejam sob sua assistência.

**79** É obrigação do profissional de enfermagem inscrever-se no Conselho Regional de Enfermagem (COREN), não sendo necessário solicitar o cancelamento do registro após aposentadoria, pois o mesmo ocorre automaticamente.

**80** A inscrição provisória no COREN tem validade de um ano, podendo ser renovada por mais um ano, desde que o inscrito procure o COREN antes da data de seu vencimento.

A prevenção da disseminação dos agentes infecciosos é uma das preocupações em saúde pública. Considerando esse tema e acerca da dengue e da febre amarela, julgue os itens subseqüentes.

**81** A dengue é uma doença febril aguda, de etiologia bacteriana, que afeta o homem e constitui sério problema de saúde pública no mundo.

**82** Não existe tratamento específico para a dengue clássica; a medicação é apenas sintomática, com analgésicos e antitérmicos, como o paracetamol, a dipirona e os salicilatos.

**83** A transmissão da febre amarela urbana se dá por meio da picada do mosquito *Aedes aegypti* infectado.

Julgue os itens seguintes, relativos aos desinfetantes e anti-sépticos hospitalares.

**84** O degermante PVPI é indicado para realizar lavagem pré-procedimento cirúrgico das mãos e do antebraço.

**85** O glutaraldeído a 2% é indicado para desinfecção de superfícies.

**86** O gluconato de clorexidina é considerado um excelente desinfetante hospitalar.

No que se refere aos distúrbios cardiovasculares, julgue os itens subseqüentes.

**87** Dor precordial aguda irradiando-se para o ombro esquerdo e agravada por movimentos respiratórios é sugestiva de pericardite aguda.


*É permitida a reprodução apenas para fins didáticos, desde que citada a fonte.*

**88** A síncope é a perda passageira da consciência devido a uma falha no débito cardíaco e que resulta em isquemia cerebral.

**89** Ortopnéia, edema pulmonar e dificuldades respiratórias são manifestações clínicas de insuficiência cardíaca direita.

**90** Nictúria, congestão hepática e edemas nos tornozelos são manifestações clínicas da insuficiência cardíaca esquerda.

Com relação aos aneurismas cranianos, distúrbios neurológicos comuns em todas as faixas etárias, julgue os itens a seguir.

**91** A ruptura do aneurisma leva à hemorragia dentro do espaço extradural, produzindo sintomas de acidente vascular cerebral hemorrágico.

**92** Em casos de distúrbios neurológicos, são manifestações clínicas freqüentes a cefaléia intensa de início súbito, náuseas, fotofobia, perda de consciência e vertigem.

**93** Em caso de aneurisma, é importante manter o paciente em repouso absoluto, com cabeceira elevada a mais ou menos 30º, a fim de reduzir o edema.

Apesar de todo o avanço tecnológico, o câncer de mama é uma das principais causas de morte entre as mulheres em todo o mundo. Acerca desse assunto, julgue os itens subsequëntes.

**94** A idade é o maior fator de risco isolado para o desenvolvimento desse tipo de câncer. Os sinais de advertência de câncer podem passar despercebidos em mulheres mais velhas.

**95** No pós-operatório, é importante elevar o braço do lado operado sobre travesseiros, acima do nível do coração, e manter a mão acima do cotovelo, para melhorar a drenagem do edema.

**96** Um importante cuidado de enfermagem é orientar a paciente para que, no braço do lado operado, ela não permita que se injete medicamentos ou se inicie hidratação venosa, permitindo apenas, nesse lado, que se verifiquem os sinais vitais.

É fundamental que todos os profissionais de enfermagem conheçam as características das drogas que administram, como indicações, diluições e efeitos colaterais. Nesse contexto, julgue os itens a seguir.

**97** Os digitais são indicados para o tratamento da insuficiência cardíaca congestiva e de certas arritmias, devendo-se verificar o pulso antes de administrá-los, pois eles induzem à taquicardia.

**98** A fenitoína é um anticonvulsivante que não deve ser administrado em associação com soro glicosado, porque pode ocorrer precipitação da droga.

**99** A heparina é um anticoagulante indicado na prevenção e no controle de fenômenos tromboembolíticos e que pode ser administrada em todas as vias.

**100** O manitol é um diurético osmótico, utilizado no tratamento de emergência de edema pulmonar e de aumento da pressão intraocular.

Considerando a prescrição de 200 mg de metronidazol a 0,5%, disponível em frascos de 100 mL, julgue os itens que se seguem.

**101** Cada mililitro da solução corresponde a 50 mg.

**102** Deve-se administrar 50 mL da solução, que correspondem a 200 mg de metronidazol.

**103** Em cada frasco, há 250 mg do medicamento.

Considere a prescrição de

- 2.100 mL de uma solução glicosada a 5%, adicionados a
- 40 mL de NaCℓ a 20% e
- 20 mL de KCℓ a 10%.

Para ser infundida em 24 horas, essa prescrição deve ser administrada a

**104** 25 gotas/min.

**105** 60 mL/h.

**106** 90 microgotas/min.

Julgue os itens seguintes, relativos aos distúrbios renais e urinários.

**107** A insuficiência renal aguda pode ter como causa pré-renal afecções que diminuem o fluxo sanguíneo renal, como choque, hipovolemia e débito cardíaco prejudicado.

**108** A diálise peritonial contínua ambulatorial (CAPD) é uma forma de diálise intracorpórea que utiliza o peritônio como membrana semipermeável e que pode apresentar complicações tais como a infecção no local do cateter.

**109** A insuficiência renal crônica pode ser causada por hipertensão não-controlada, glomerulonefrite crônica e obstrução no trato urinário.

As ações típicas de um auxiliar de enfermagem no trabalho incluem

**110** preparar o ambiente de trabalho, verificando se estão em ordem os materiais e equipamentos para a realização das atividades da equipe de saúde.

**111** identificar os trabalhadores de alto risco ocupacional, dando-lhes atenção prioritária.

**112** aplicar o processo de vigilância epidemiológica e organizar o programa de imunização da empresa.

**113** utilizar o processo de enfermagem para identificar, analisar e avaliar os problemas de saúde dos trabalhadores.

As doenças relacionadas ao trabalho têm causado grandes prejuízos aos trabalhadores e às empresas em geral. Acerca desse assunto, julgue os itens subseqüentes.

**114** Os tumores cutâneos ocupacionais são muito freqüentes, principalmente em razão da exposição aos raios ultravioleta provenientes do Sol.

**115** A silicose é a principal pneumoconiose no Brasil, sendo causada pela sílica, presente em cerâmicas brancas, louças sanitárias etc., e que, se aspirada, pode causar reação inflamatória e óbito.

**116** A surdez, como doença do trabalho, pode aparecer devido à exposição a determinados solventes, mas o ruído continua sendo o maior responsável pela perda de audição.

Julgue os itens seguintes, relativos à equipe de enfermagem do trabalho.

**117** O enfermeiro do trabalho ocupacional é um profissional portador de certificado de conclusão de curso de especialização em enfermagem do trabalho, no nível de pós-graduação.

**118** A equipe de enfermagem do trabalho exerce um papel de muita relevância no ambulatório de uma empresa.

**119** No nível de prevenção primária, o trabalho do enfermeiro abrange a promoção de saúde e a proteção específica.

**120** A adequação das condições sanitárias do ambiente de trabalho corresponde ao nível de prevenção primária no trabalho do enfermeiro.


*É permitida a reprodução apenas para fins didáticos, desde que citada a fonte.*